परीक्षण मद – 20

प्र.1 नीचे दी गई संख्याओं को वस्तुओं के समूह से मिलाइए-

7×1=7

3	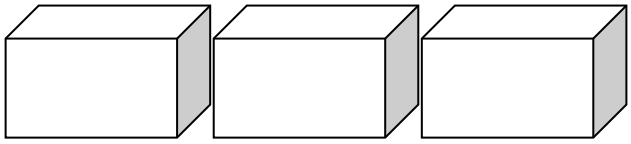
1	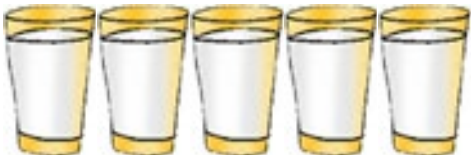
5	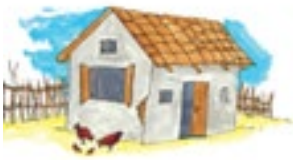
6	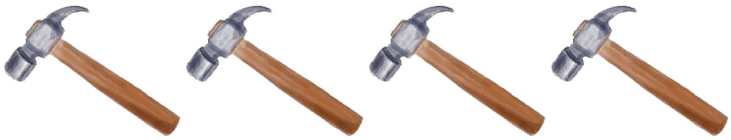
2	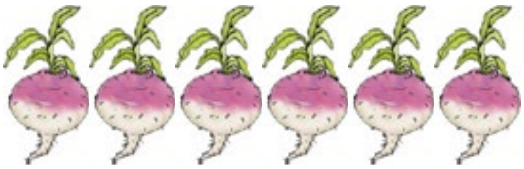
7	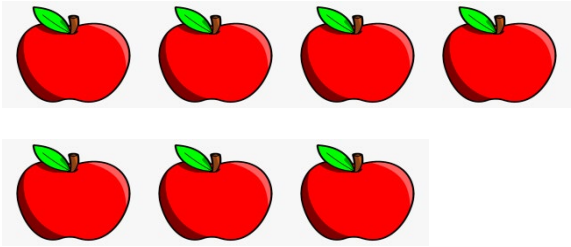
4	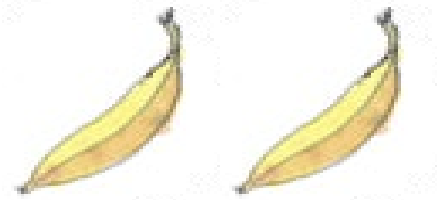

हमने सीखा- दैनिक जीवन में उपयोग होने और देखे जाने वाली वस्तुओं से 1 से 10 तक की गिनती गिनना।